Exercice 1

Compléter le tableau suivant :
Les droites en gras sont parallèles.

Données	Figure codée	Propriété	Conclusion
$(EL)//(OR)$ et $(EL)//(SX)$			
	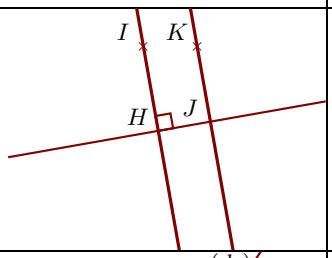		
	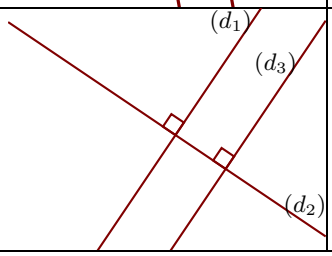		

Exercice 2

Compléter le tableau suivant :
Les droites en gras sont parallèles.

Données	Figure codée	Propriété	Conclusion
	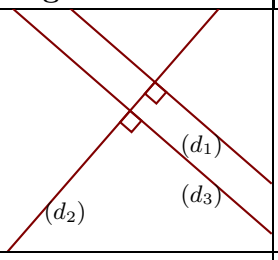		
$(BG)//(MR)$ et $(BG) \perp (BM)$			
$(BD)//(PQ)$ et $(BD)//(UV)$			